Nombre:_____Fecha:_____

Midiendo Longitud de los Dinosaurios
(gráfico de barras)

clip de papel

10							
9							
8							
7							
6							
5							
4							
3							
2							
1							
	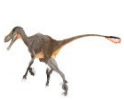	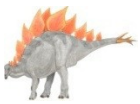	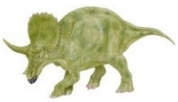	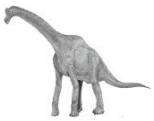	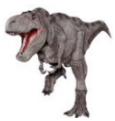	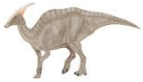	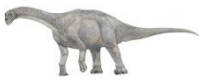

dinosaurios